Musikkunde 1

1.Hausübung

Name:_____

1. **Setze deinen Notenschlüssel und schreibe eine Zeile Ganze Noten auf Linien, in Zwischenräume, auf, unter oder über verschiedene Hilfslinien!**

2. **Setze deinen Notenschlüssel und schreibe eine Zeile Halbe Noten auf Linien, in Zwischenräume, auf, unter oder über verschiedene Hilfslinien!**

3. **Setze deinen Notenschlüssel und schreibe eine Zeile Viertelnoten auf Linien, in Zwischenräume, auf, unter oder über verschiedene Hilfslinien!**

4. **Setze deinen Notenschlüssel und schreibe eine Zeile Achtelnoten auf Linien, in Zwischenräume, auf, unter oder über verschiedene Hilfslinien!**

5. **Setze deinen Notenschlüssel und schreibe eine Zeile Sechzehntelnoten auf Linien, in Zwischenräume, auf, unter oder über verschiedene Hilfslinien!**

Beurteilung:_____