Musikkunde 1

9.Hausübung

Name:_____

1.

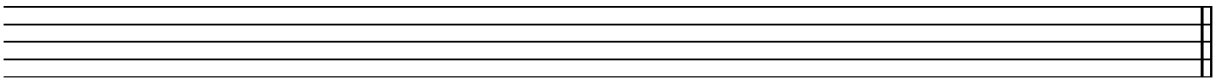

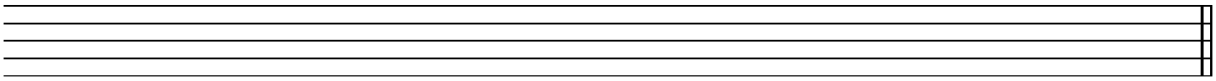

Schreibe die chromatische Tonleiter in deinem Schlüssel auf- und abwärts in halben Noten, aufwärts mit #, abwärts mit b, beachte die natürlichen Halbtonschritte! Beginne mit dem Ton d1 im Violinschlüssel und mit dem Ton d im Bassschlüssel!

2.

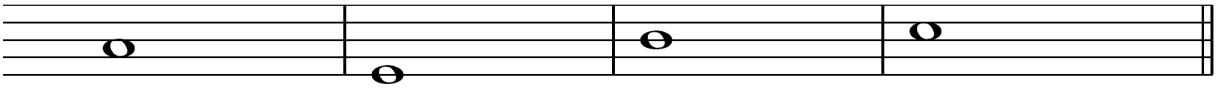

Schreibe deinen Notenschlüssel und bilde folgende Intervalle aufwärts!

Quart **Septim** **Sekund** **Quint**

3. **Zeichne das Dirigierbild für einen 3/4 Takt**

4. **Schreibe die deutsche Bezeichnung für folgende musikalischen Fachausdrücke**

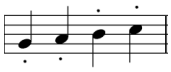	staccato	
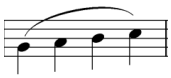	legato	
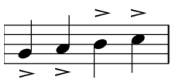	marcato	
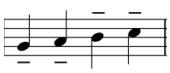	tenuto	

Beurteilung:_____