Musikkunde 2

7.Hausübung

Name:_____

1.

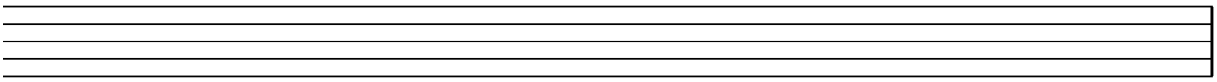

Setze deinen Notenschlüssel und schreibe die Des-Dur Tonleiter in ganzen Noten auf- und abwärts, die Vorzeichen und bezeichne die Halbtonschritte!

2.

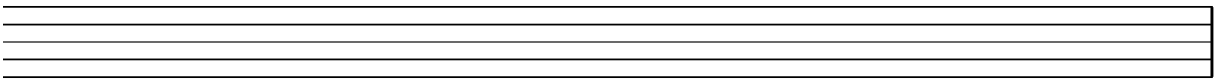

Setze deinen Notenschlüssel und schreibe zu obiger Dur Tonleiter die parallele aeolische Molltonleiter in ganzen Noten auf- und abwärts, die Vorzeichen und bezeichne die Halbtonschritte!

3.

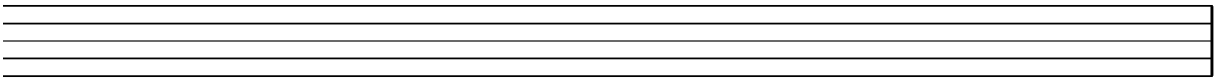

Setze deinen Notenschlüssel und schreibe schreibe zu obiger Dur Tonleiter die parallele harmonische Molltonleiter in ganzen Noten auf- und abwärts, die Vorzeichen und bezeichne die Halbtonschritte!

4. **Erkläre folgende Bezeichnungen!**

riten.	ritenuto	
	meno mosso	
string.	stringendo	

5. **Nenne zwei Komponisten der Musik des 20.Jahrhunderts mit je einem Werk!**

1.Komponist:_____ Werk:_____

2.Komponist:_____ Werk:_____

Beurteilung:_____